MatteLiST

Finn det ukjente tallet

I bildet nedenfor står hver figur for et helt tall. Summen av tallene er skrevet ved enden av hver rad og hver kolonne.
Finn tallet som skal stå på plassen til spørsmålstegnet.

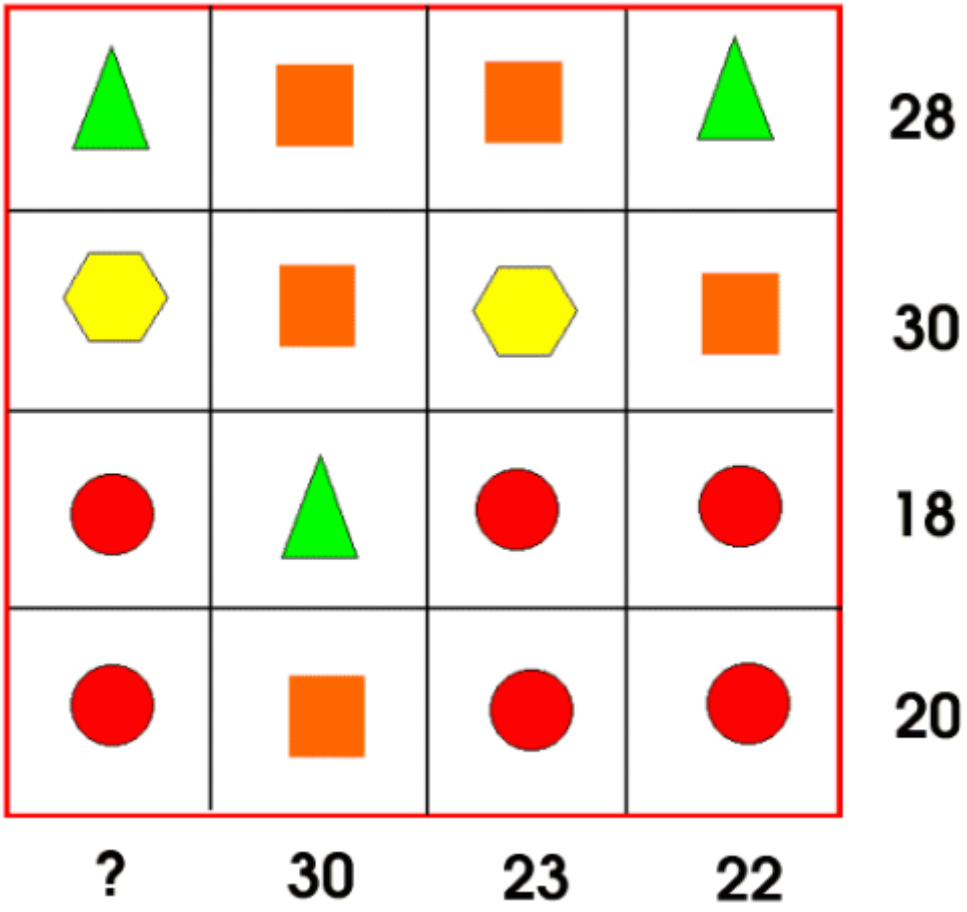

Kan du finne flere måter å løse dette problemet på?